گروه تخصصی کودک و نوجوانی

مجموعه کتاب‌های تقویت دقت و توجه

سنجش دقت

۱

تقویت مهارت های اساسی کودکان ۵ تا ۷ سال

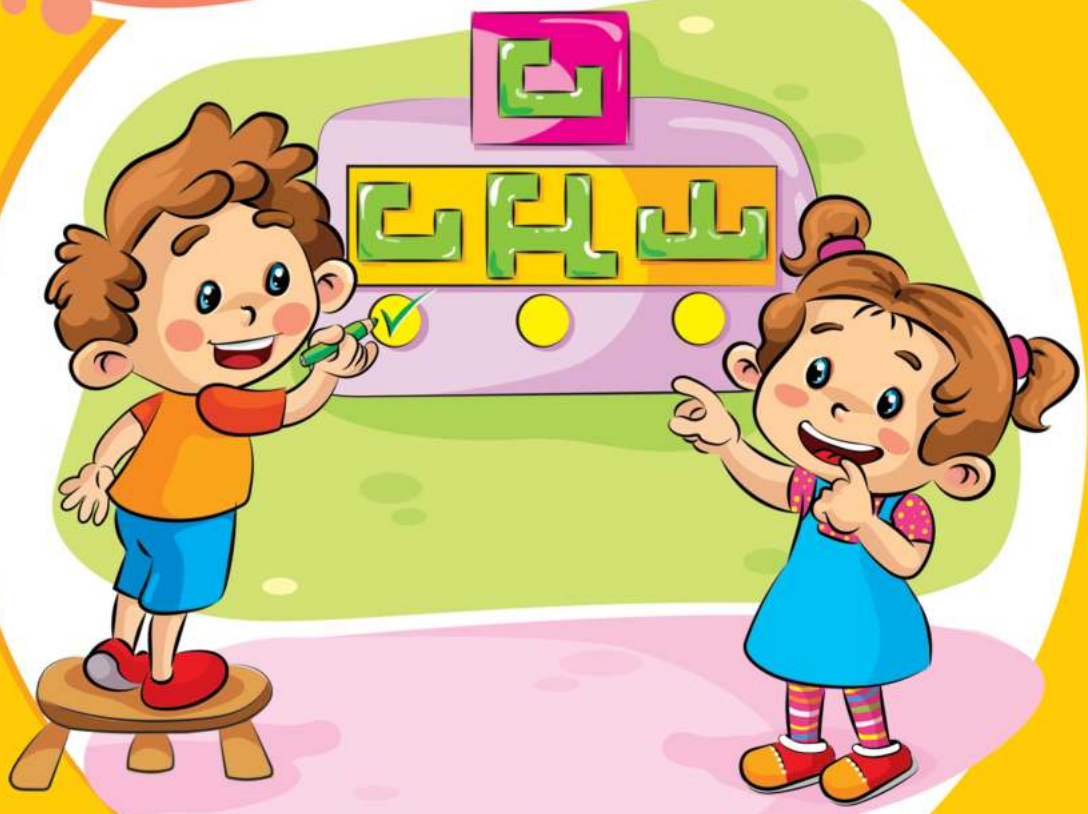

به کوشش: علی سعیدی / محمد مهدی بامشاد

سنجش دقت

تقویت مهارت های اساسی کودکان

۵ تا ۷ سال

مؤلفین:
دکتر علی سعیدی
محمدمهدی بامشاد

گروه تخصصی کودک و نوجوان
www.salampub.com

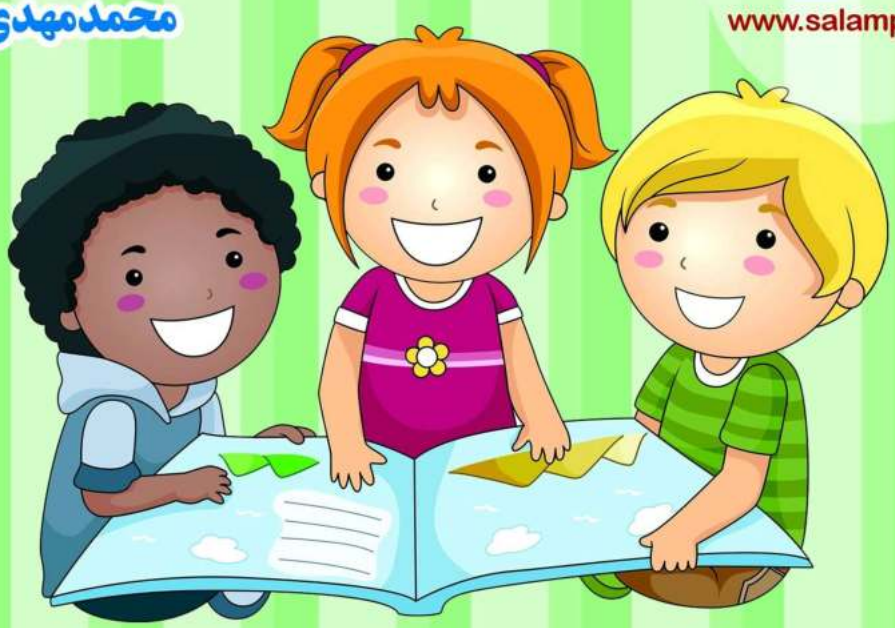

تست شماره ۱

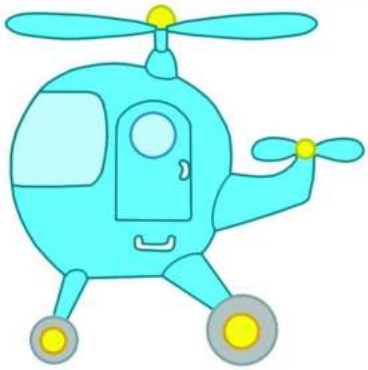

سایه شکل را پیدا کن.

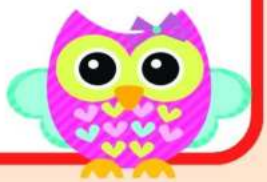

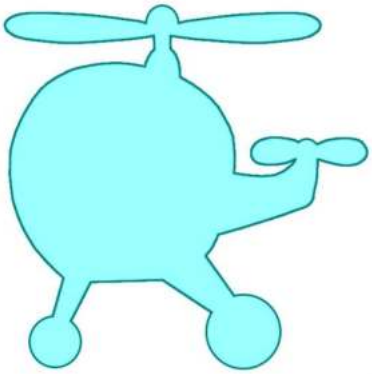

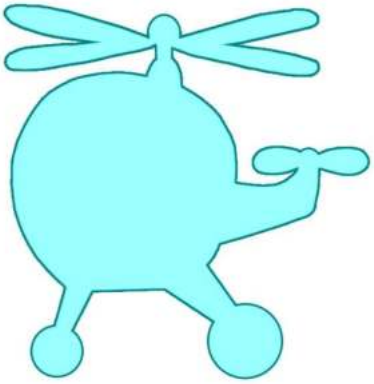

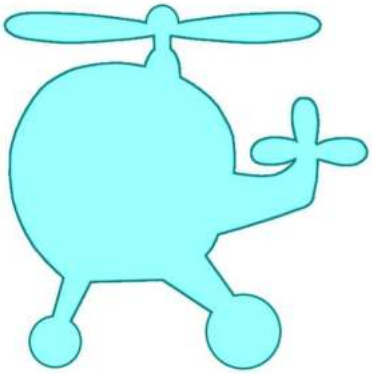

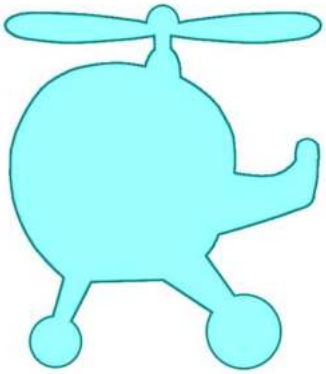

تست شماره ۲

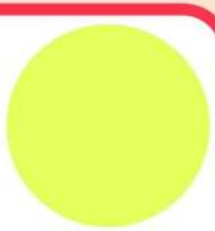

شکل کدام خانه با بقیه فرق دارد؟

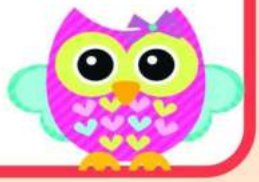

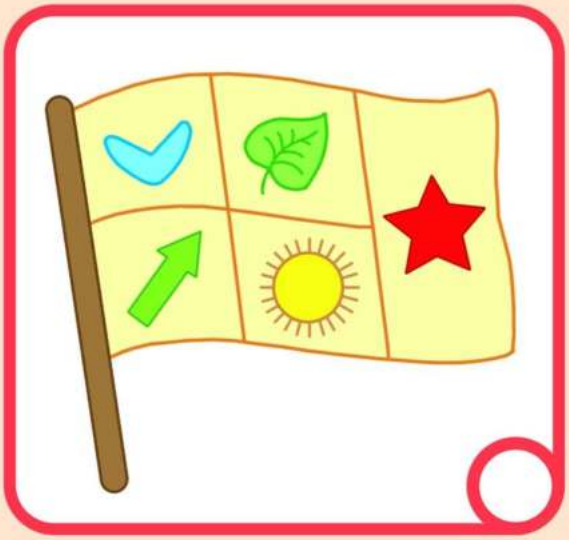

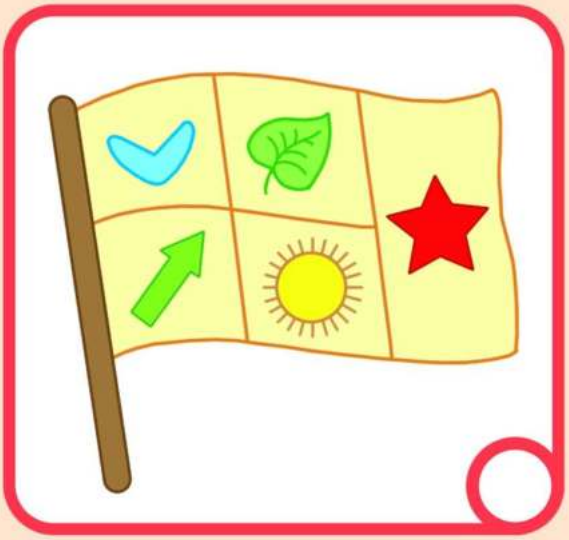

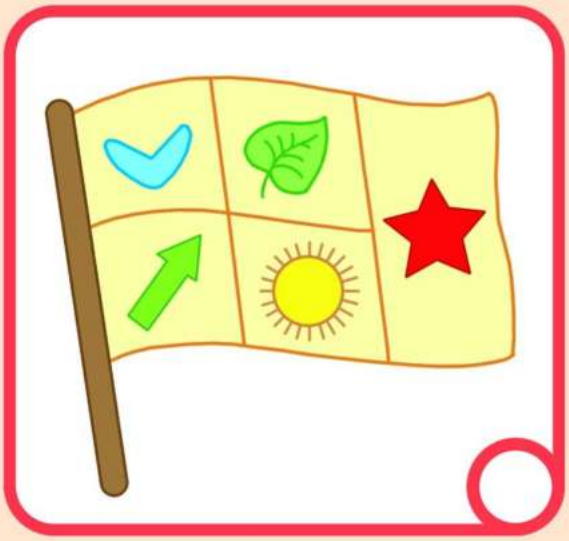

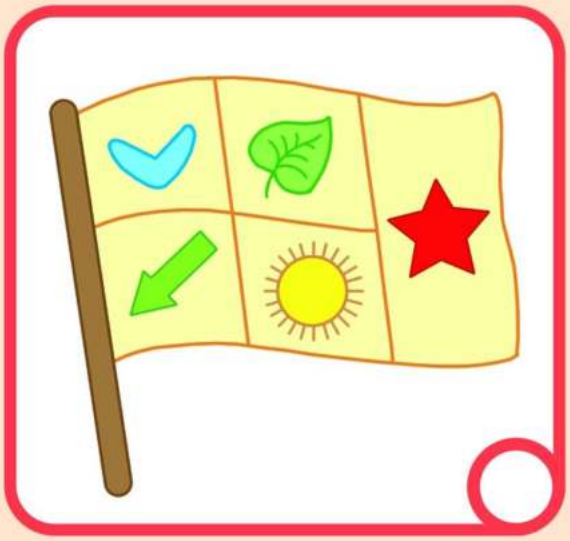

تست شماره ۱۵

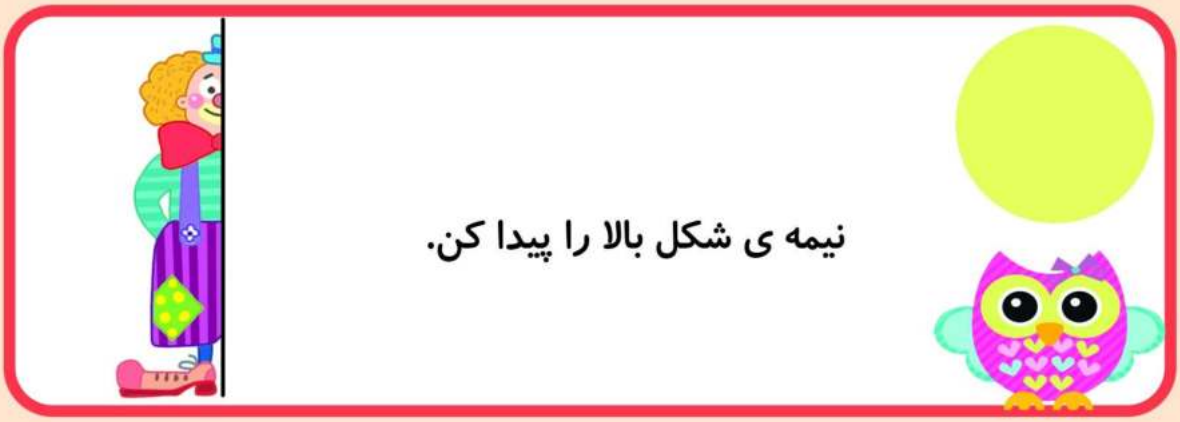

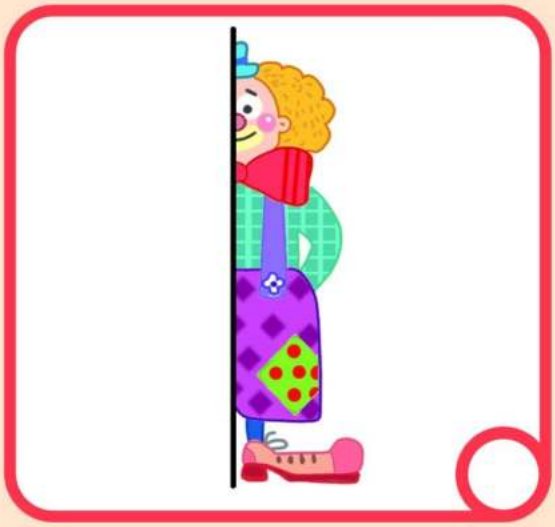

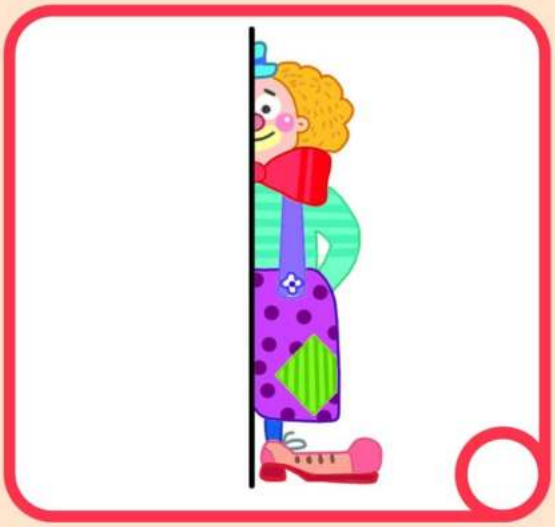

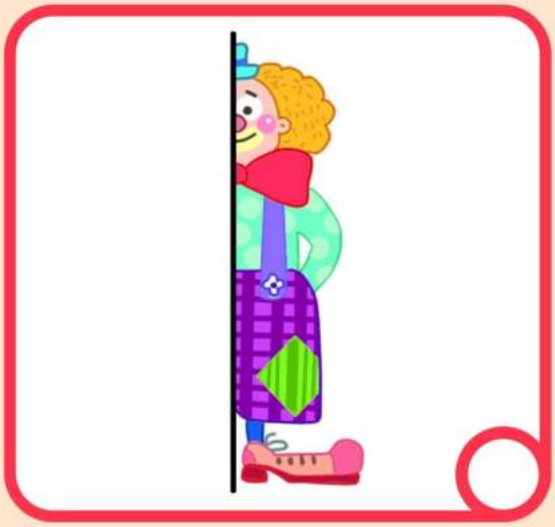

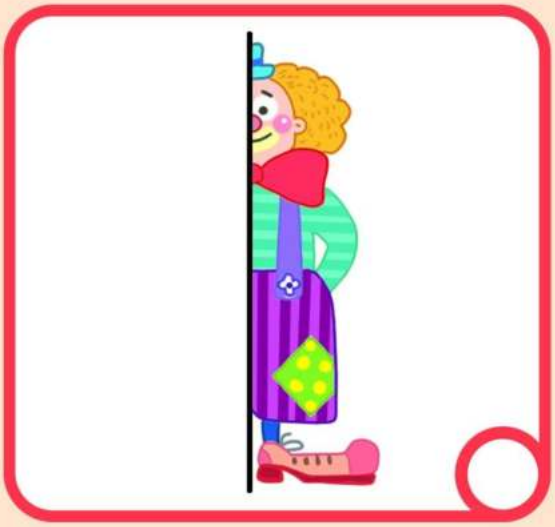

تست شماره ۲۲

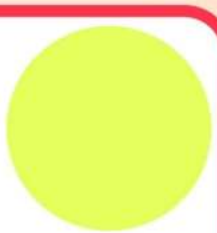

کدام خانه (الگو) مانند شکل بالا است؟

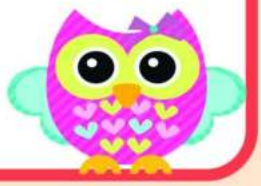

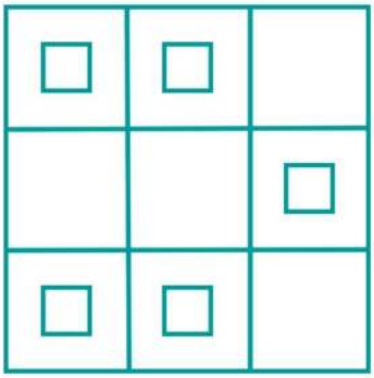

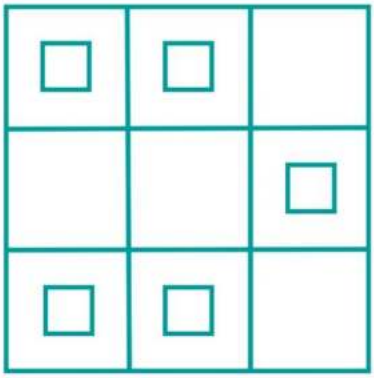

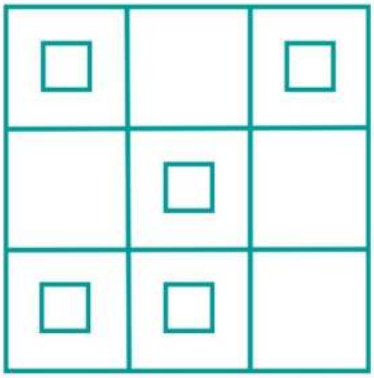

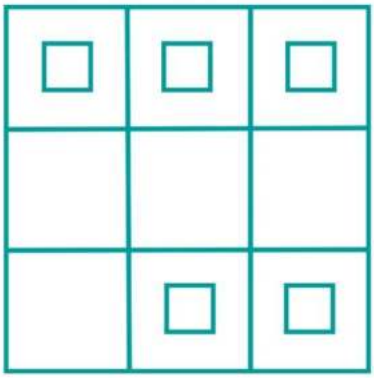

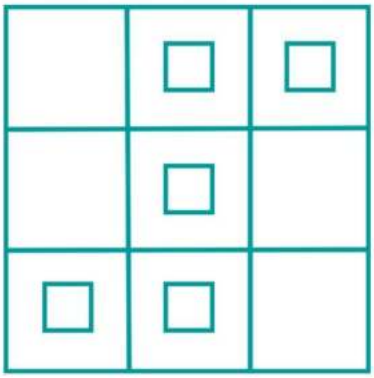

تست شماره ۲۳

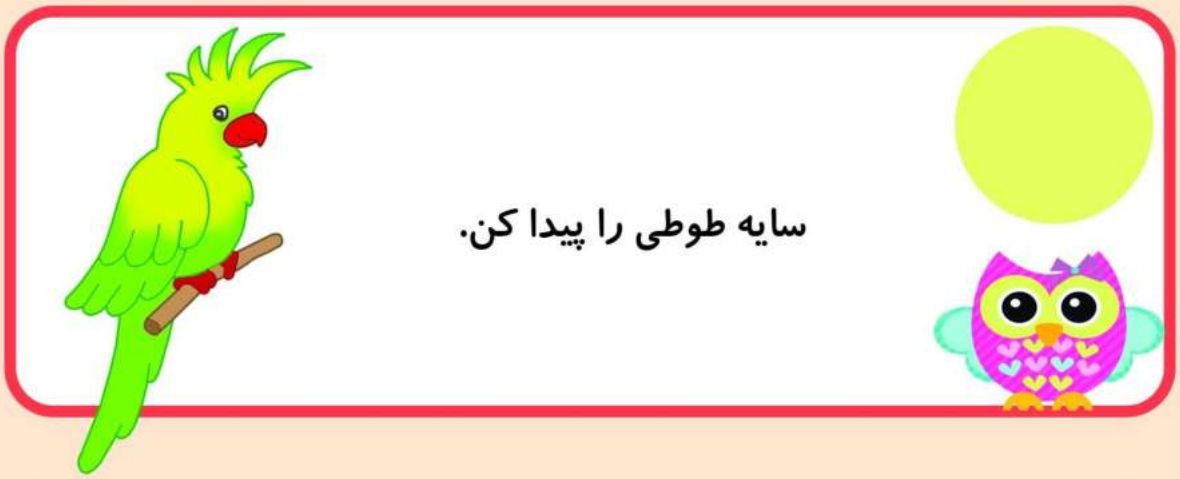

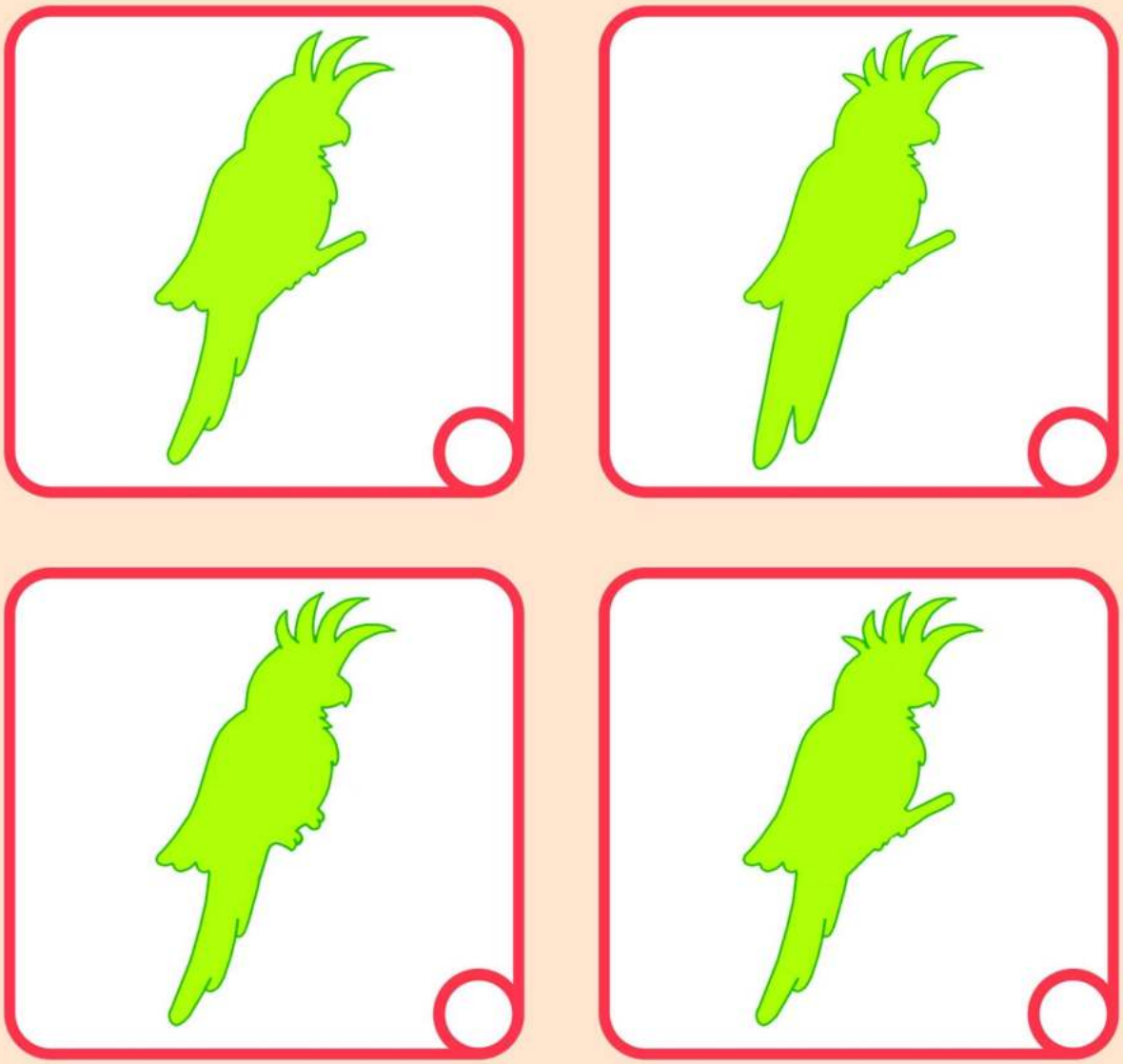

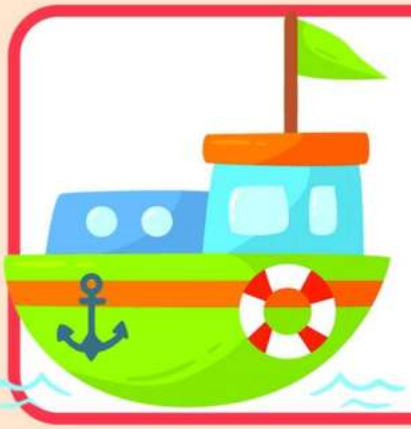

کدام یک از شکل های زیر مربوط
به شکل بالا است؟

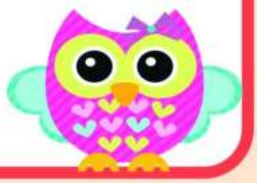

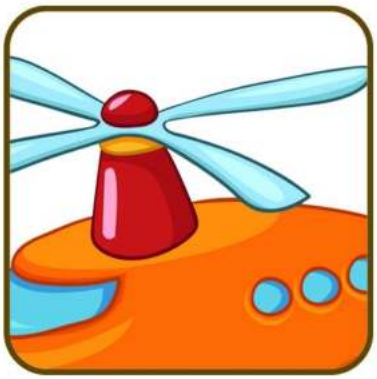

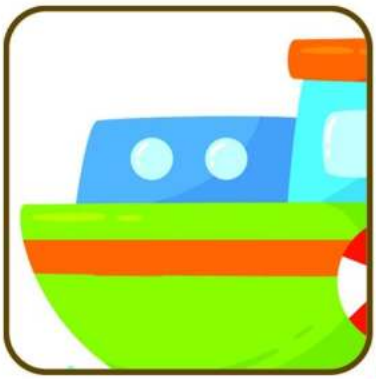

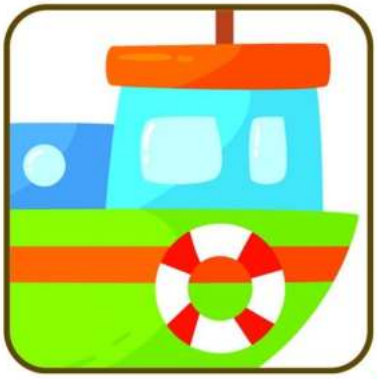

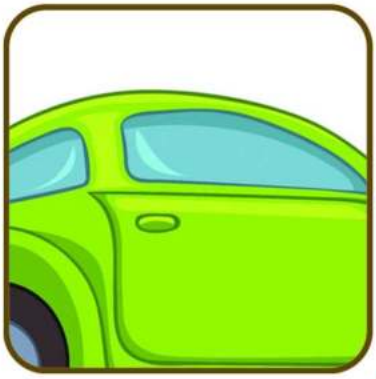

تست شماره ۵۹

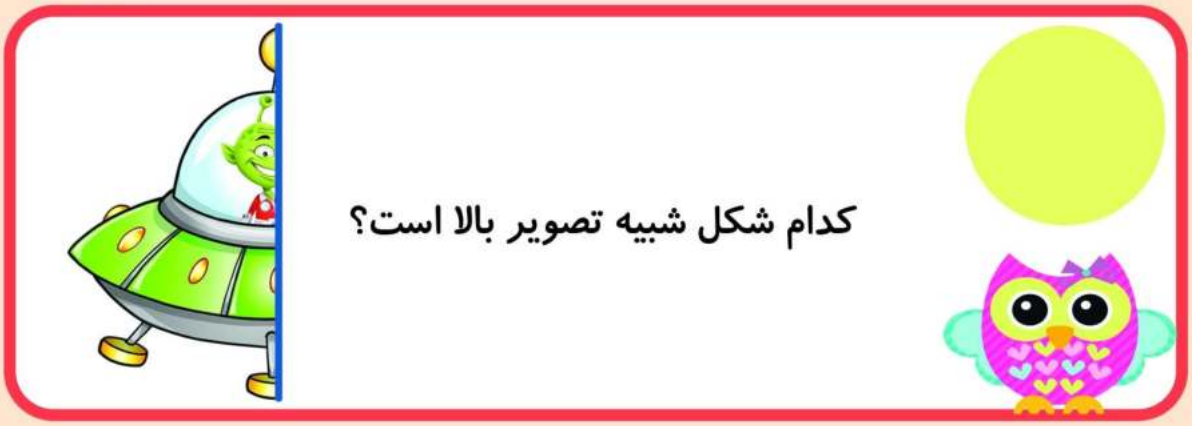

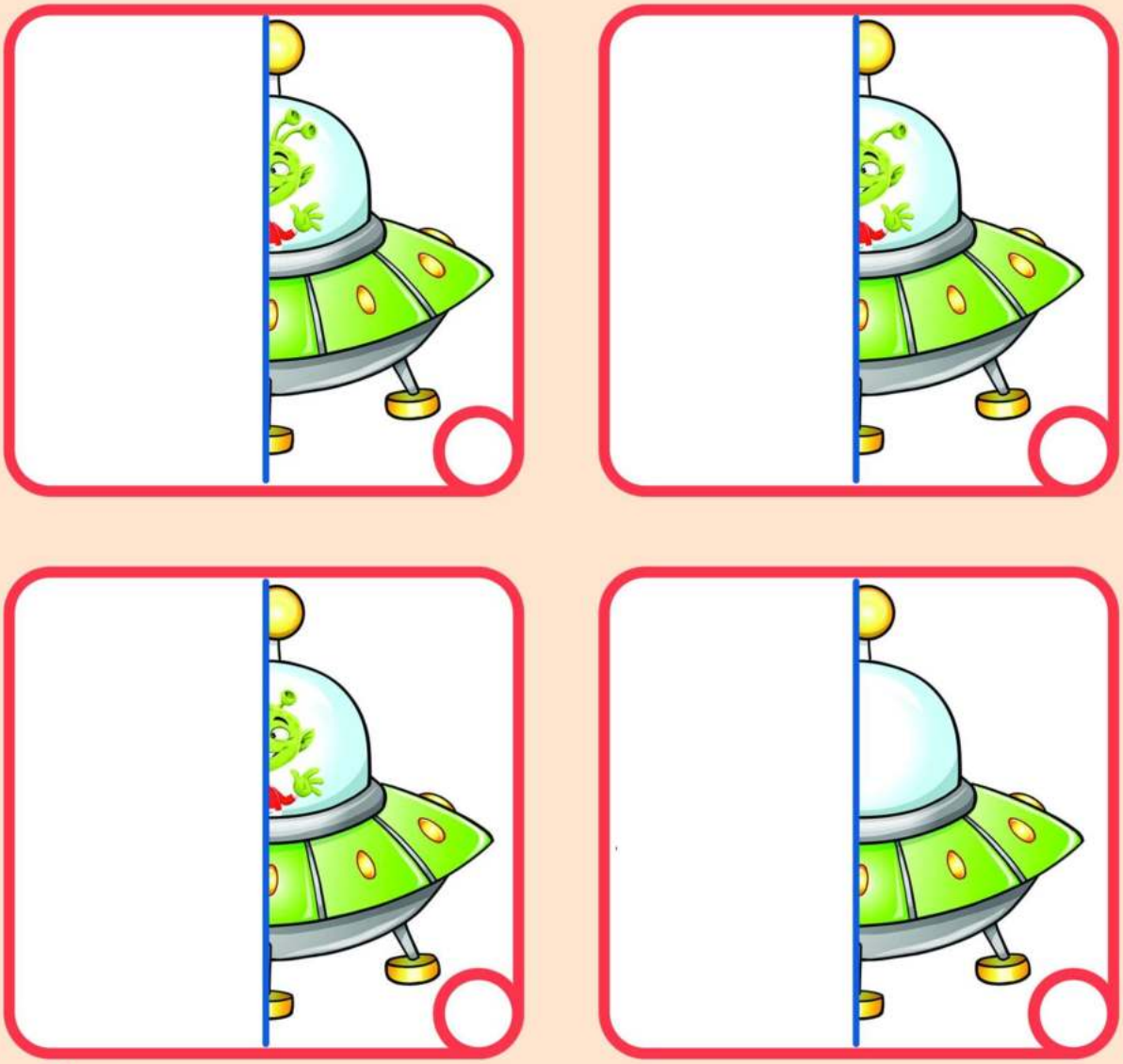

تست شماره ۶۰

مثل شکل بالا را پیدا کن.

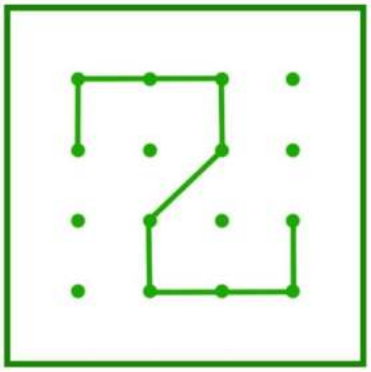

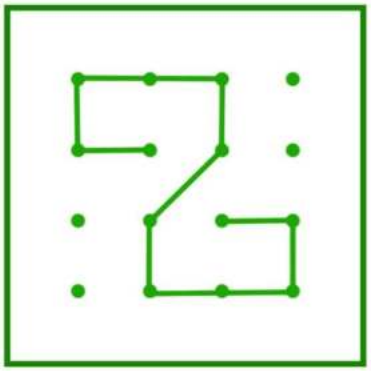

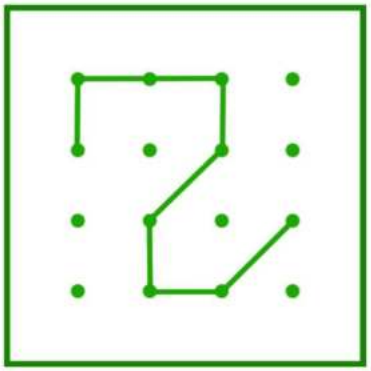

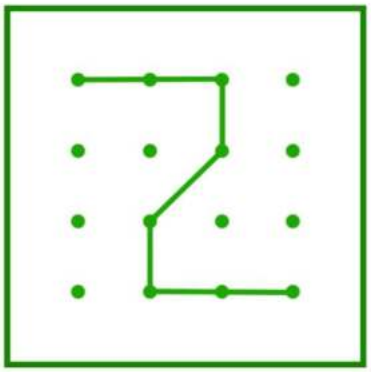

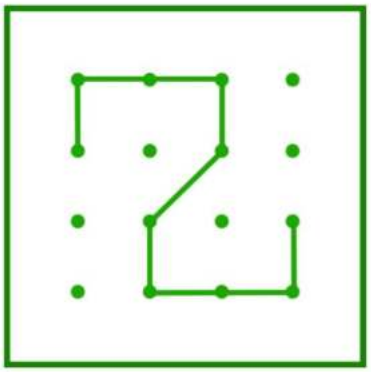

در کدام یک از خانه ها، ۵ شکل روی هم قرار گرفته اند ؟

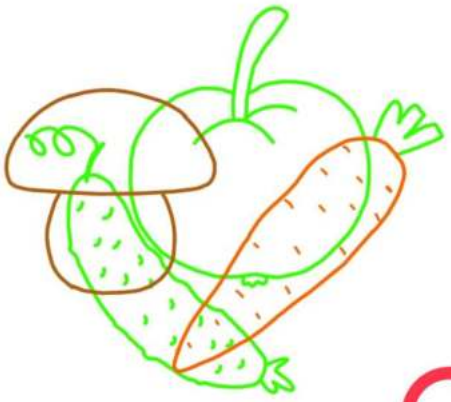

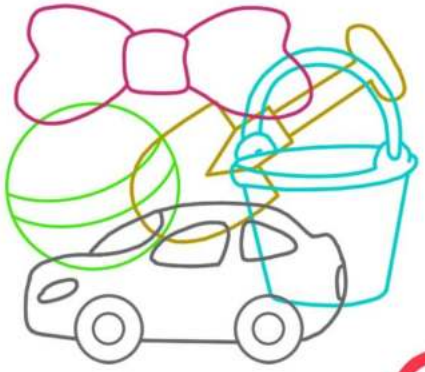

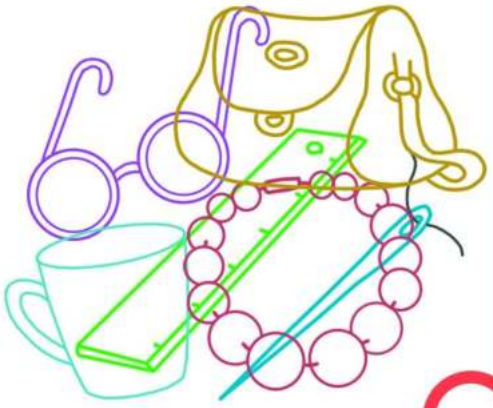

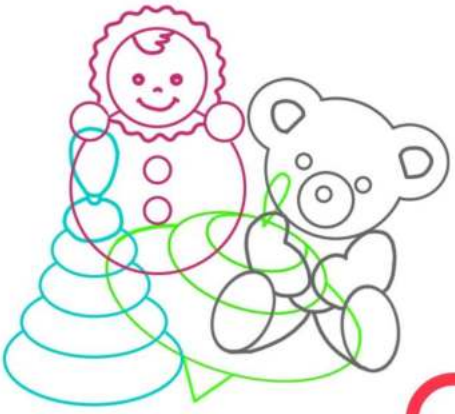

تست شماره ۷۱

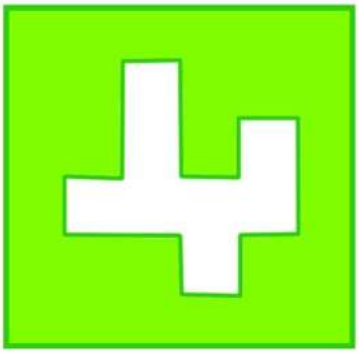

جای خالی شکل بالا را با کدام شکل می توان پر کرد؟

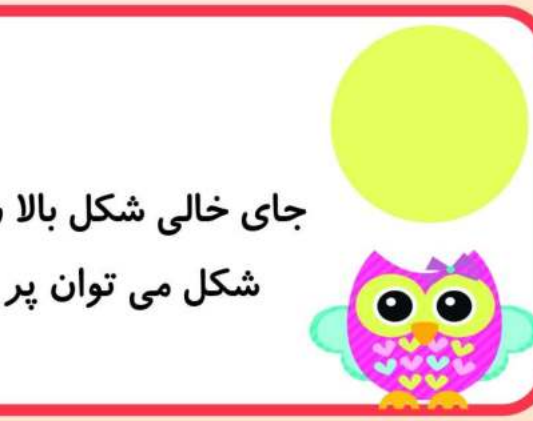

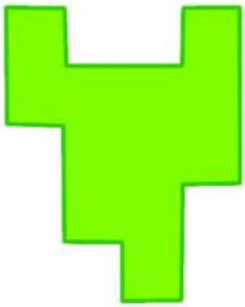

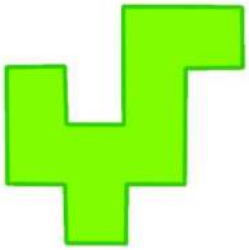

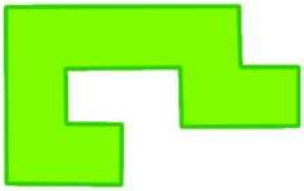

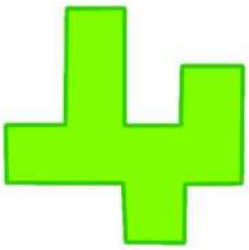

گروه آموزشی سلاح

تست شماره ۹۹

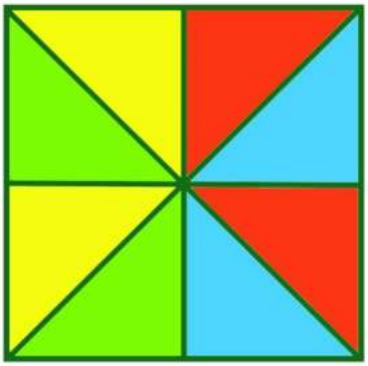

الگوی کدام شکل از شکل های پایین، مانند شکل بالا است؟

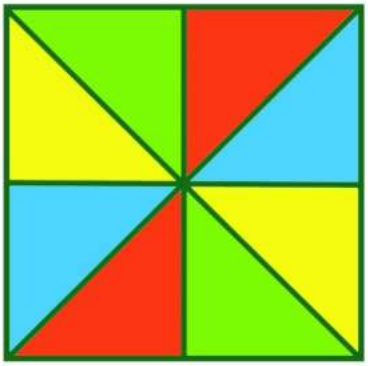

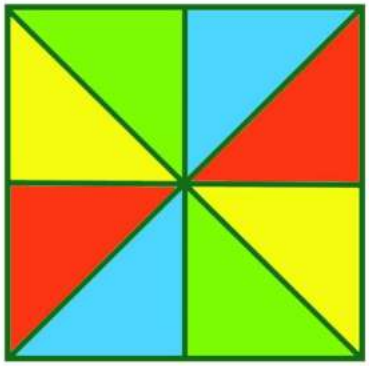

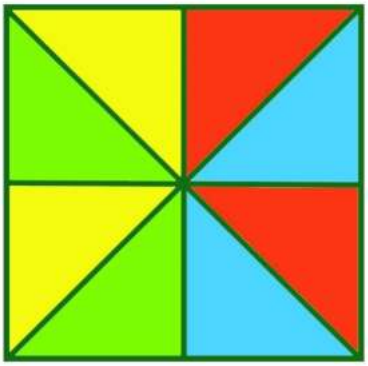

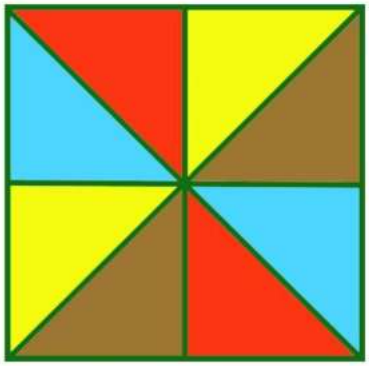

گروه آموزشی سلاح

تست شماره ۱۰۰

ترتیب قرار گرفتن کدام یک از شکل های زیر مانند بالا است؟
(از راست به چپ در نظر بگیرید.)

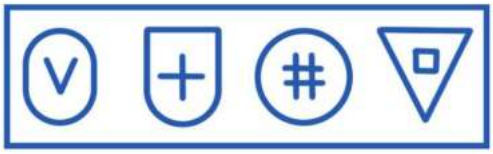

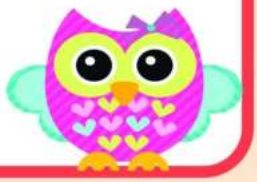

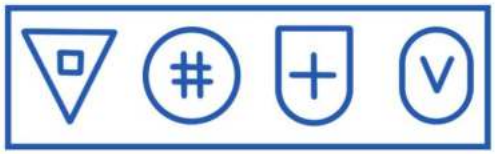

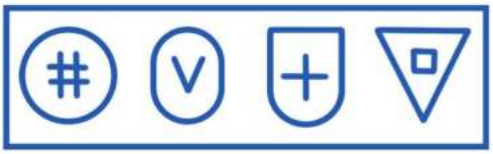

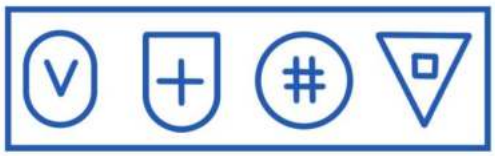

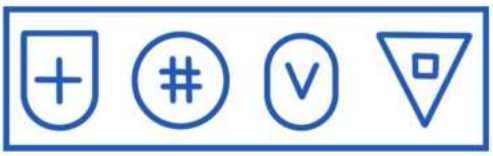